Défi n°3:

Exercice 1

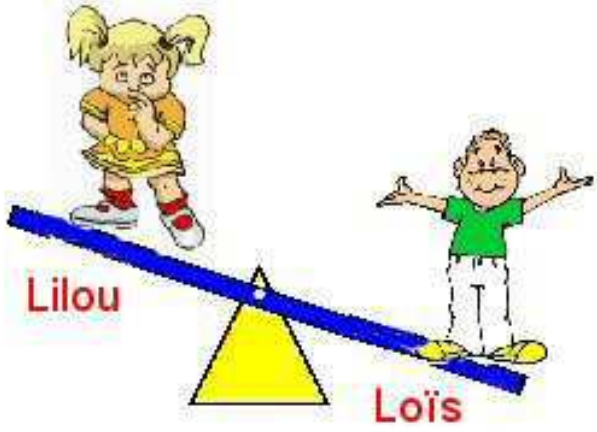

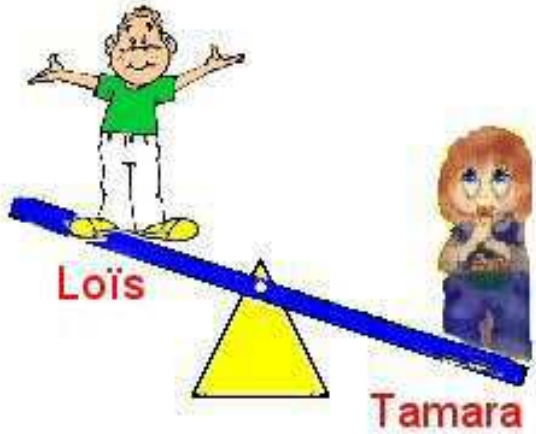

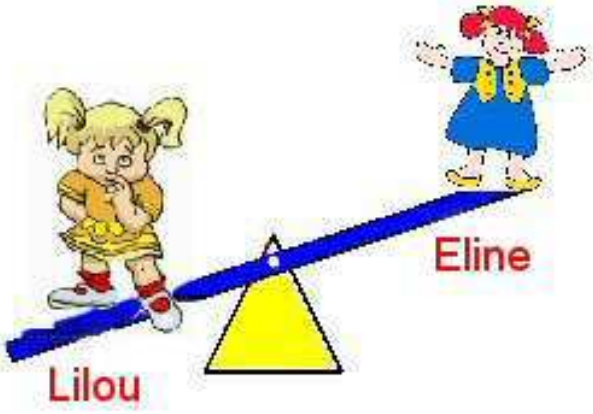

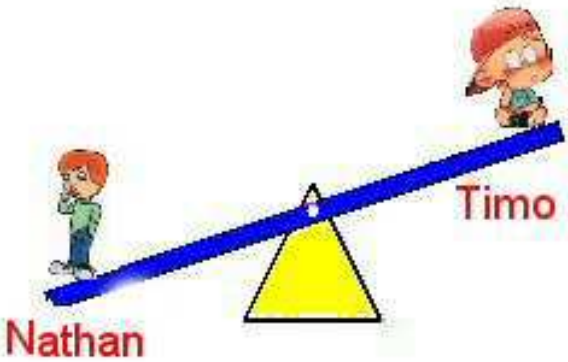

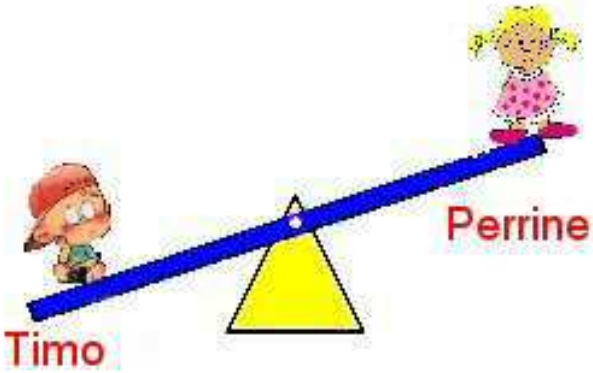

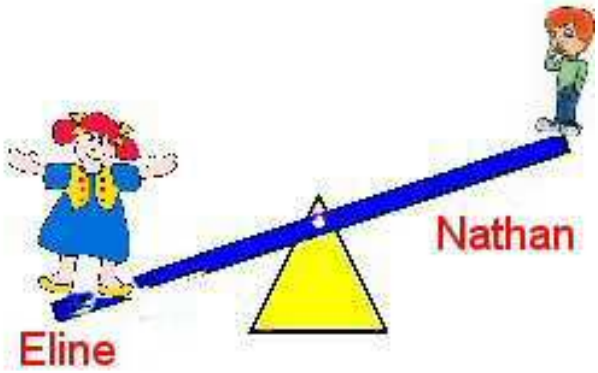

Qui est le plus lourd ?

Nathan, Loïs, Perrine, Eline, Timo, Tamara, Lilou, élèves de la classe de CE1, ont joué à la balançoire dans la cour de l ‘école. Ils ont remarqué que certains élèves étaient plus lourds que d’autres.

Saurais-tu les ranger du plus lourd au plus léger ?

Réponse exercice 1

Exercice 2

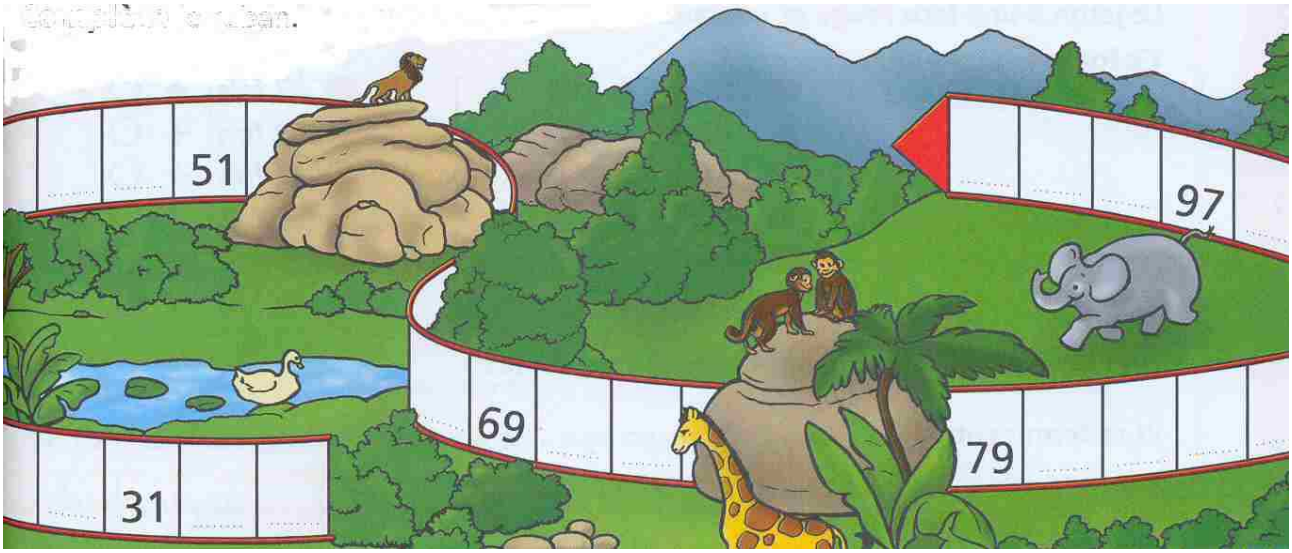

Que de 5 …

Dans une file numérique de 0 à 100, combien de nombres comportant le chiffre 5 vois-tu?

Réponse exercice 2